44A

Nom .....

Prénom .....

Date .....

Maths au CE1

Grandeurs et mesures

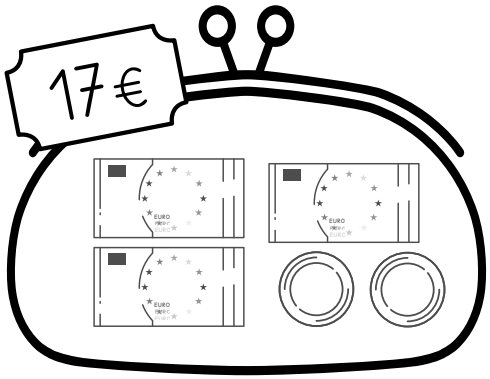

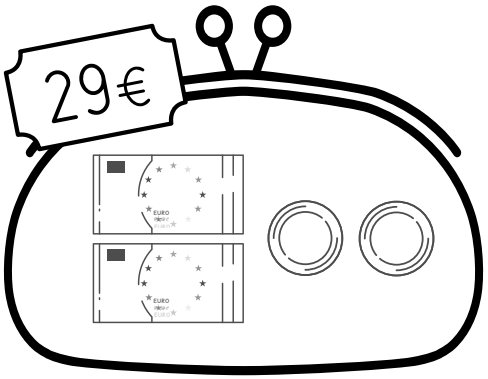

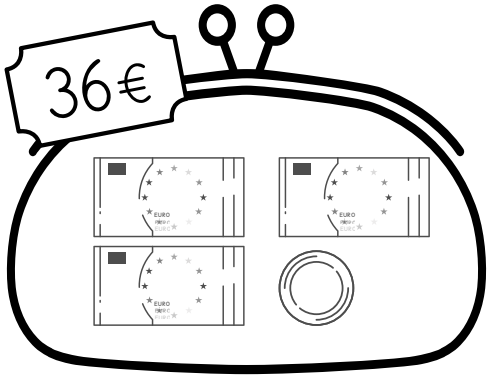

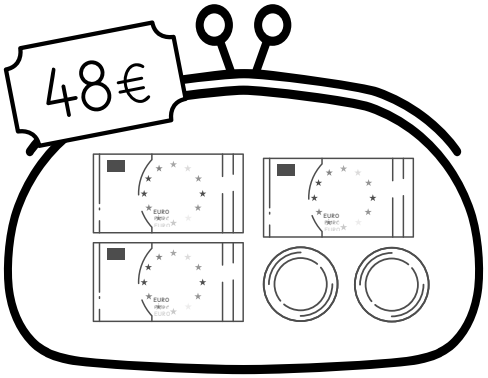

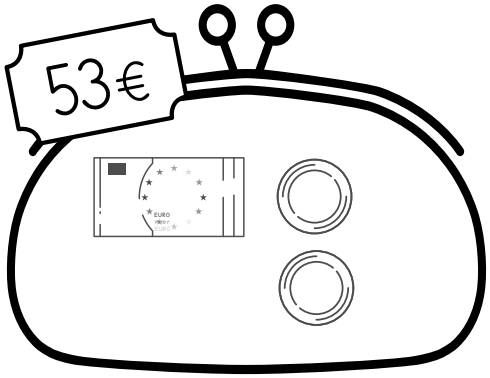

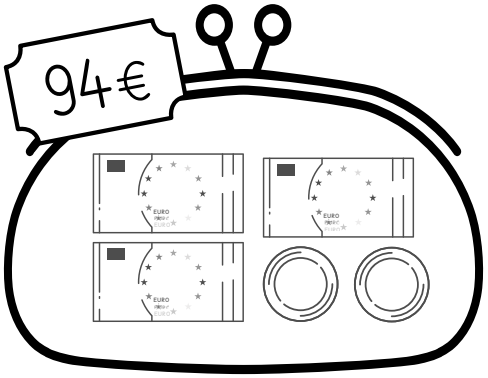

Indique la valeur des pièces et des billets permettant d'obtenir la somme demandée.

44A

Nom .....

Prénom .....

Date .....

Maths au CE1

Grandeurs et mesures

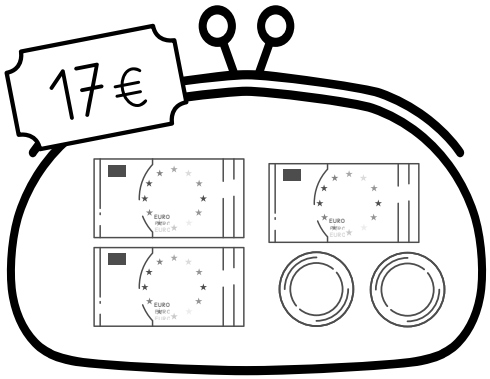

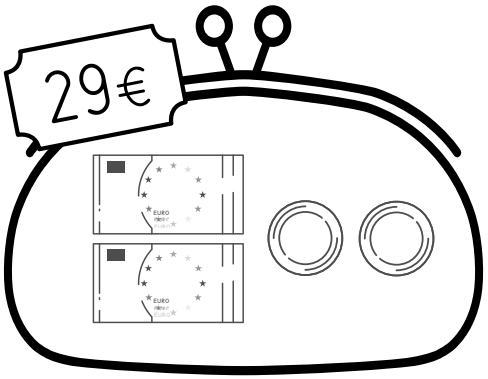

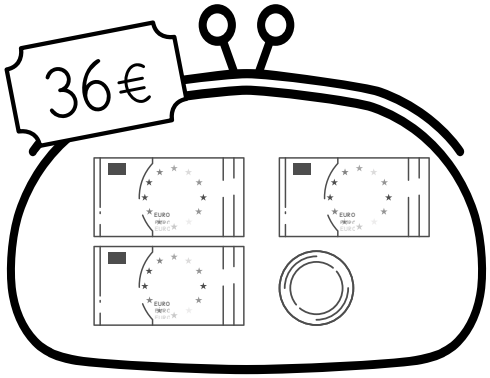

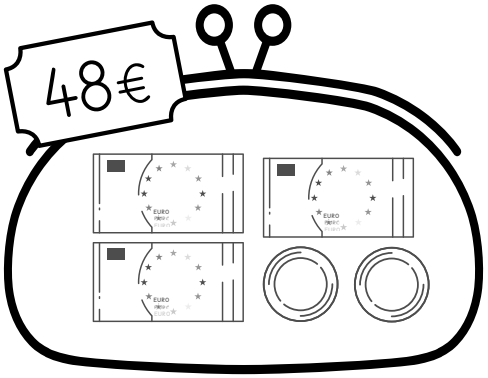

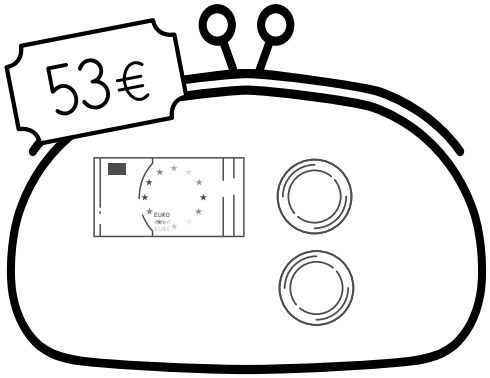

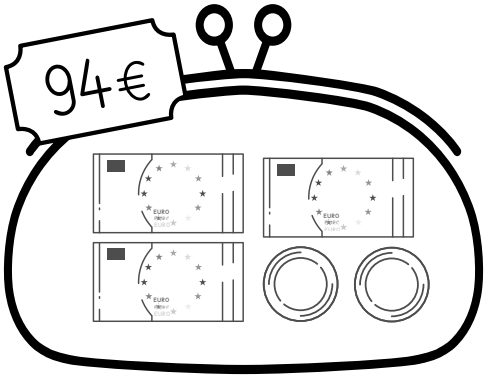

Indique la valeur des pièces et des billets permettant d'obtenir la somme demandée.

44B

Nom .....

Prénom .....

Date .....

Maths au CE1

Grandeurs et mesures

Dans chaque ligne, calcule la somme dépensée par chaque enfant.
Puis entoure celui des deux qui a dépensé le moins d'argent.

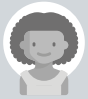

Mila a dépensé .....

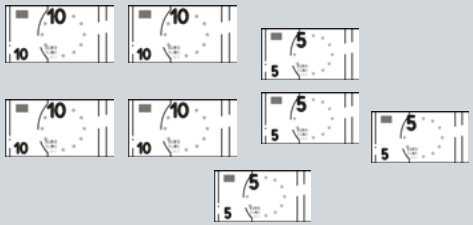

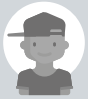

Tom a dépensé .....

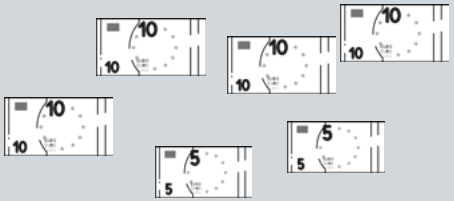

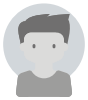

Léo a dépensé .....

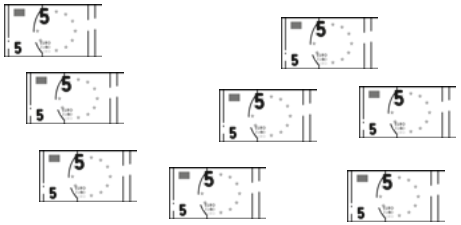

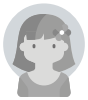

Lilou a dépensé .....

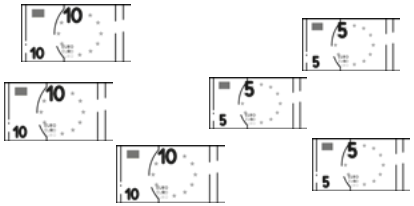

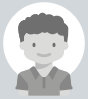

Rémi a dépensé .....

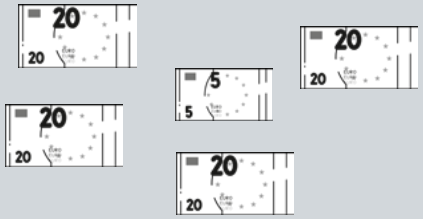

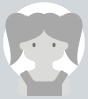

Kim a dépensé .....

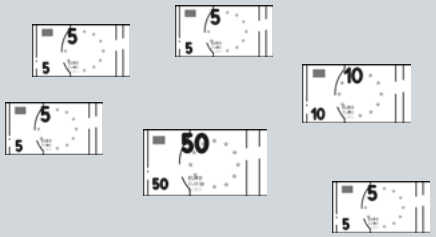

44B

Nom .....

Prénom .....

Date .....

Maths au CE1

Grandeurs et mesures

Dans chaque ligne, calcule la somme dépensée par chaque enfant.
Puis entoure celui des deux qui a dépensé le moins d'argent.

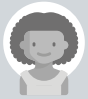

Mila a dépensé .....

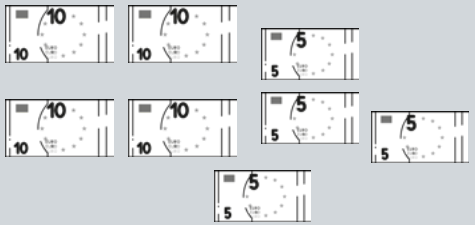

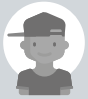

Tom a dépensé .....

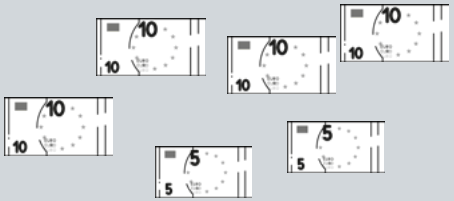

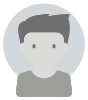

Léo a dépensé .....

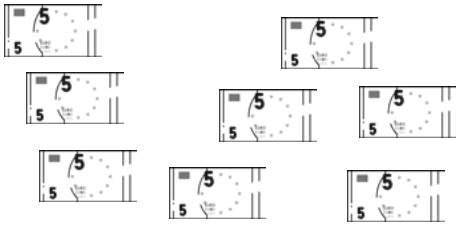

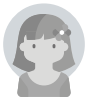

Lilou a dépensé .....

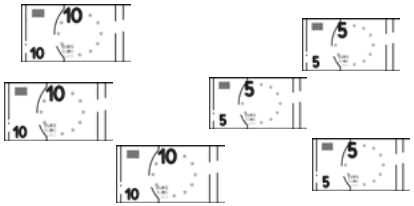

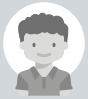

Rémi a dépensé .....

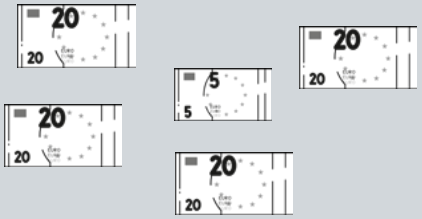

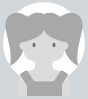

Kim a dépensé .....

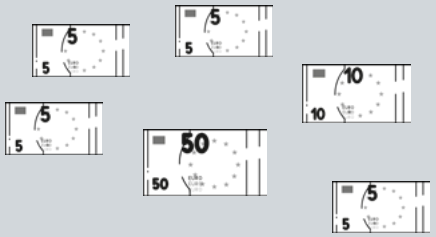

44C

Nom .....

Prénom .....

Date .....

Maths au CE1

Grandeurs et mesures

1 -

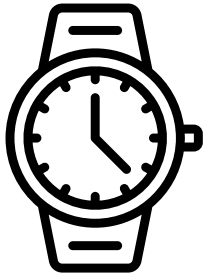

Résous le problème.

Léo achète une montre à 37€.
Il donne un billet de 50€.
Combien va-t-on lui rendre ?

2 -

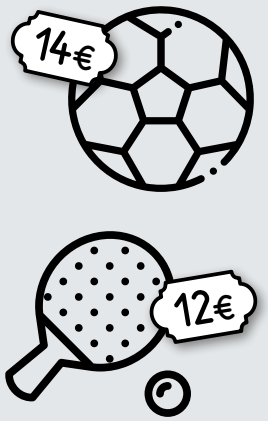

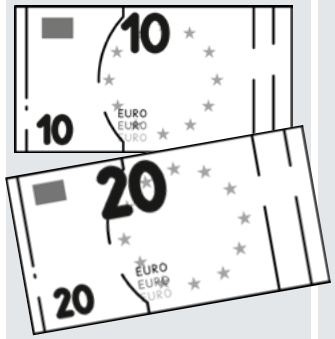

Mila achète un ballon et une raquette. Elle paie avec deux billets.
Écris ou dessine dans la dernière case, ce que lui rend la marchande.

44C

Nom .....

Prénom .....

Date .....

Maths au CE1

Grandeurs et mesures

1 -

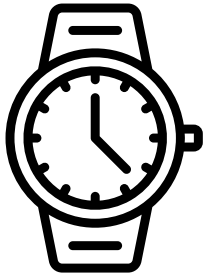

Résous le problème.

Léo achète une montre à 37€.
Il donne un billet de 50€.
Combien va-t-on lui rendre ?

2 -

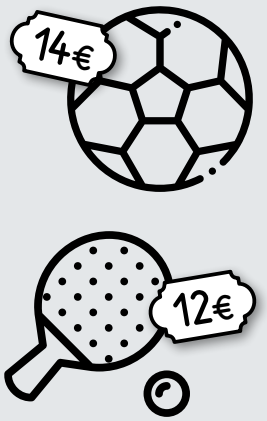

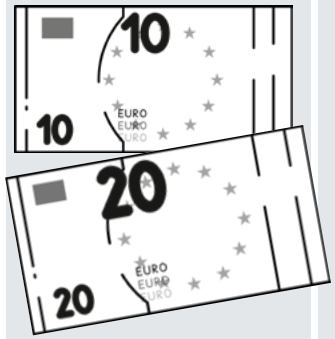

Mila achète un ballon et une raquette. Elle paie avec deux billets.
Écris ou dessine dans la dernière case, ce que lui rend la marchande.